Цифры и числа от 0 до 9

Цифры 0, 1, 2

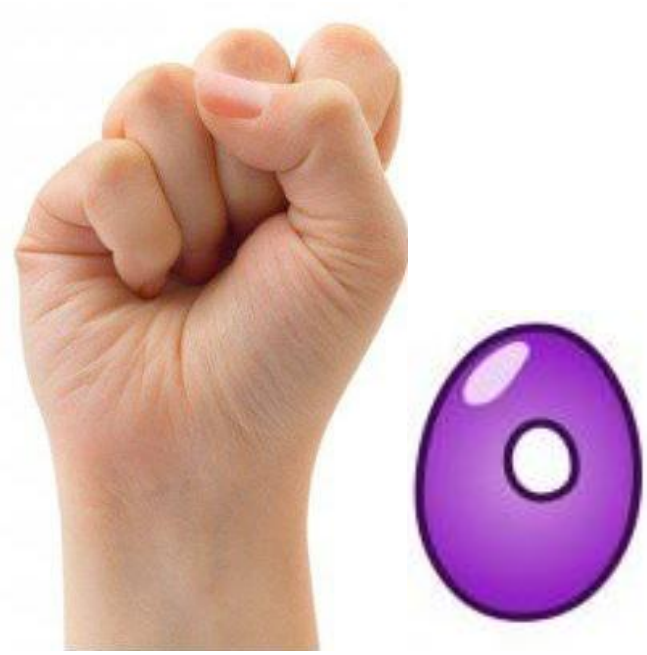

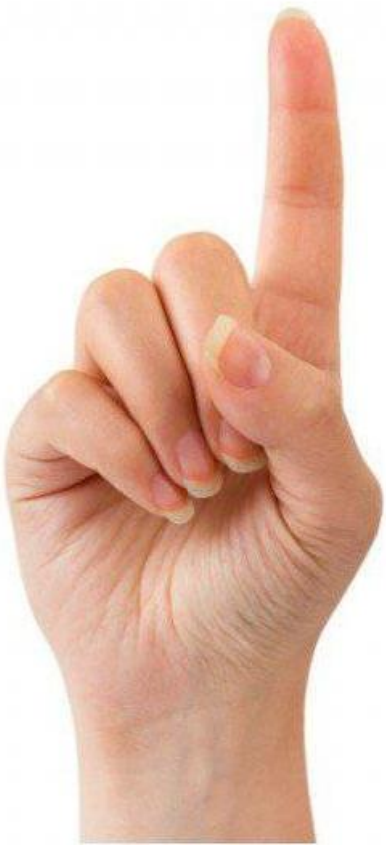

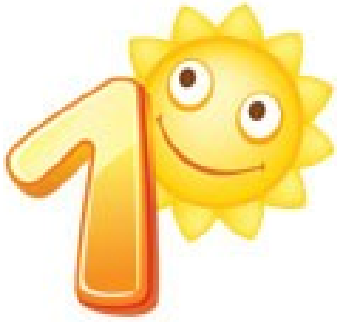

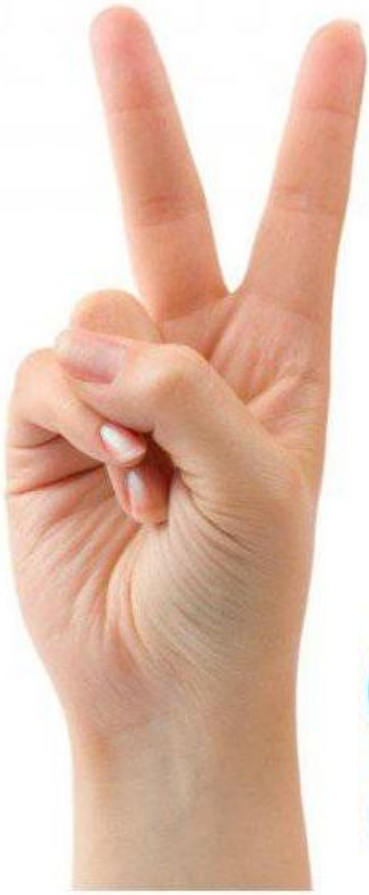

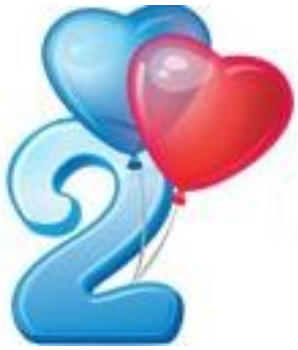

Познакомимся с цифрами 0, 1 и 2. Покажи их на пальцах. Помогут тебе в этом рисунки. А теперь попробуй написать цифру 0.

Состав числа 2

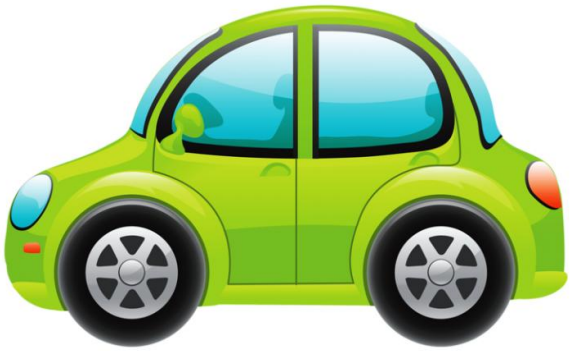

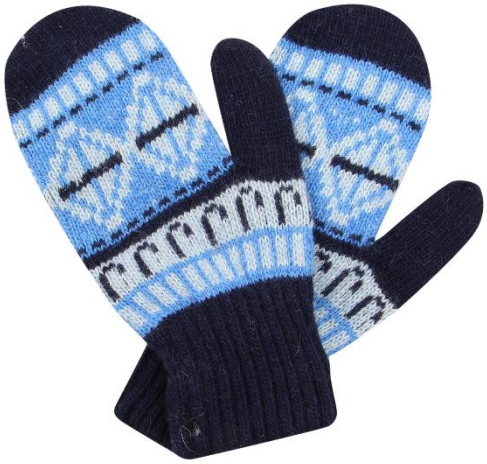

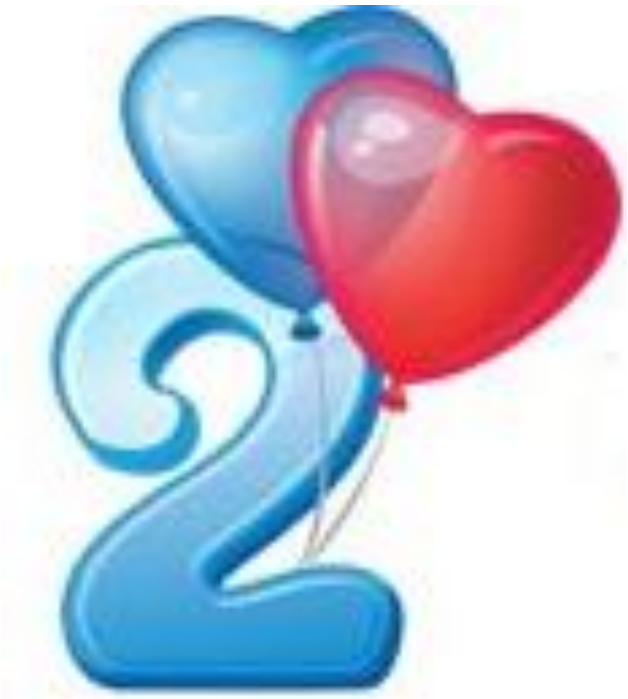

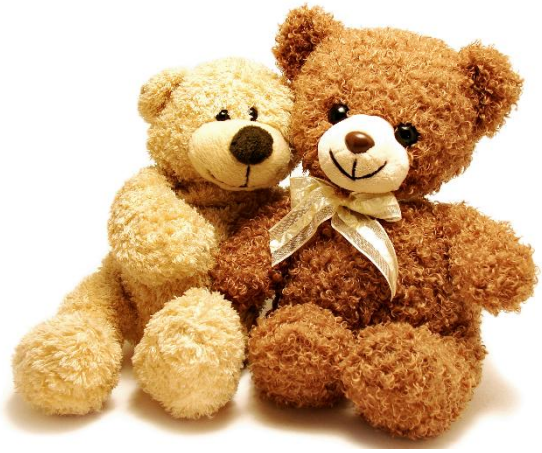

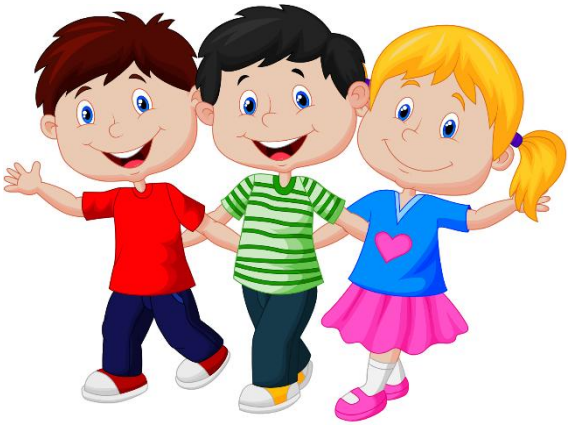

Соедини линиями с цифрой 2 те предметы, которых на странице по 2.

Знакомимся с цифрами. Разбираем состав числа 2.

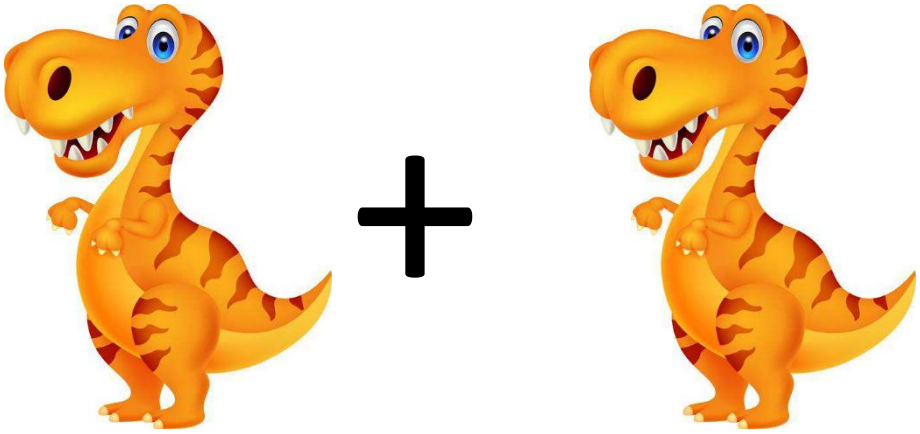

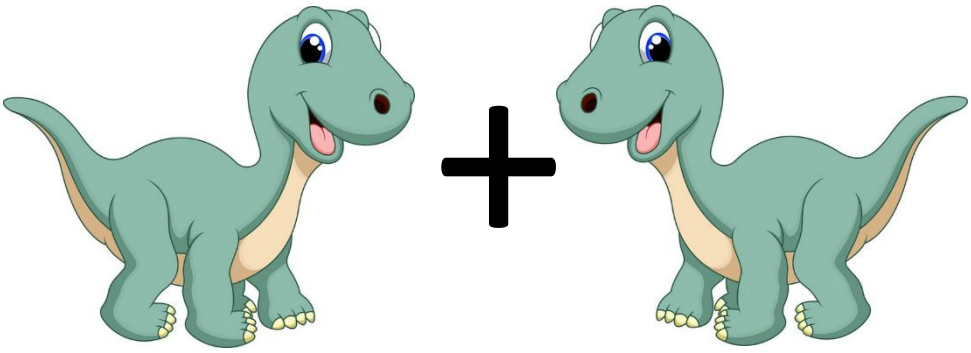

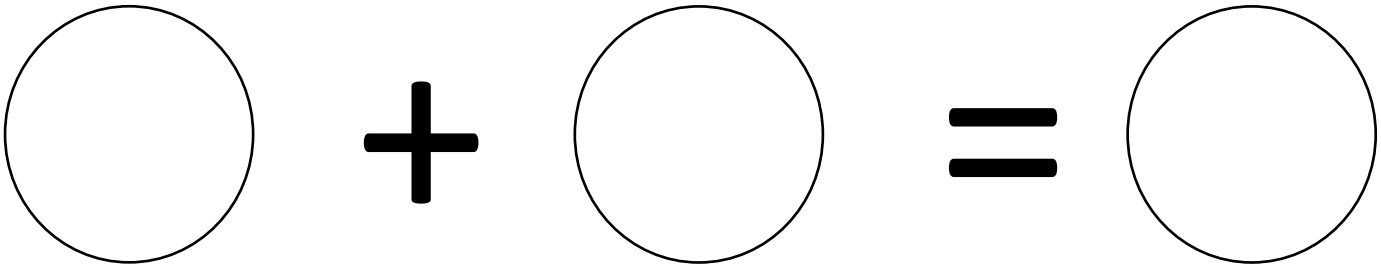

Когда с цифрами производят математические вычитания, обЪединяют их между собой, они становятся числами 1+1 =2

Цифры 3, 4

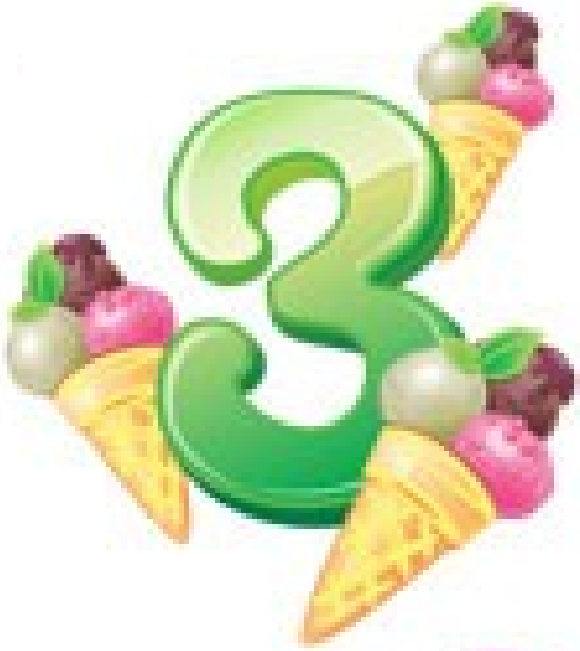

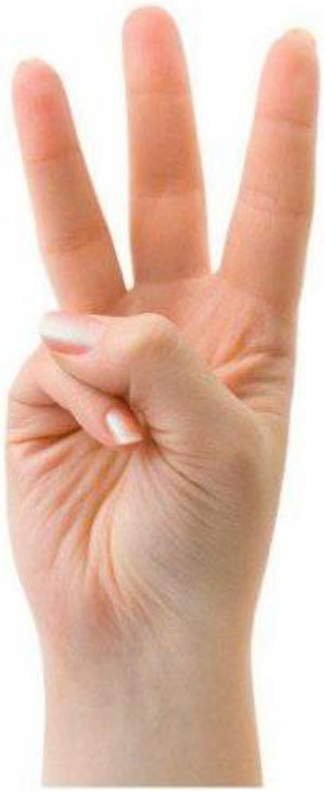

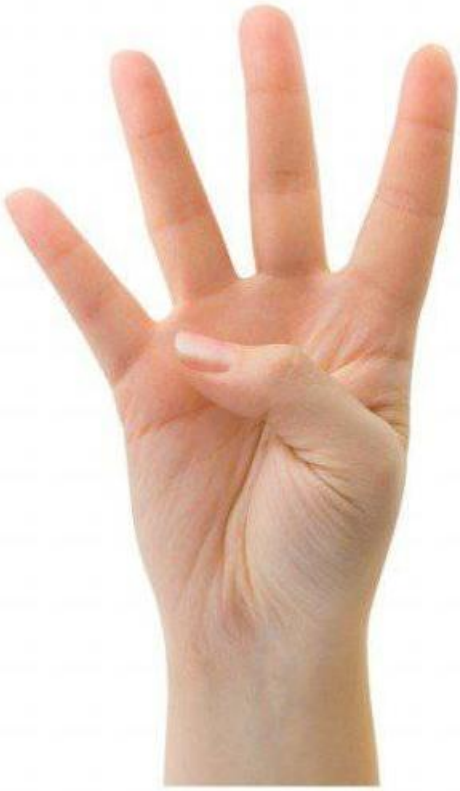

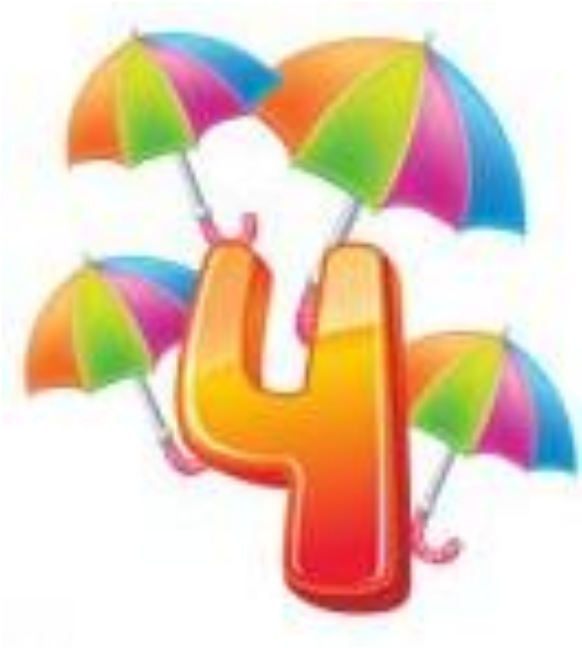

Познакомься с цифрами 3 и 4. Покажи их на пальцах, глядя на рисунки.

Состав чисел 3 и 4

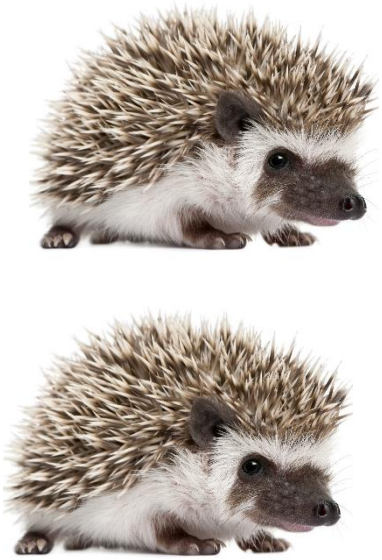

+

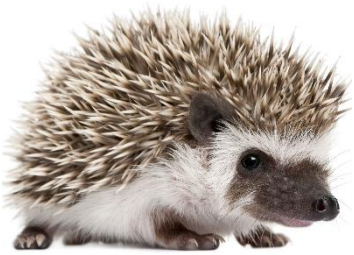

=

+ =

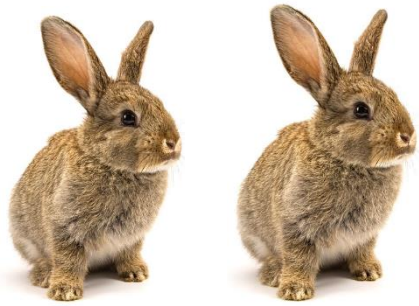

+

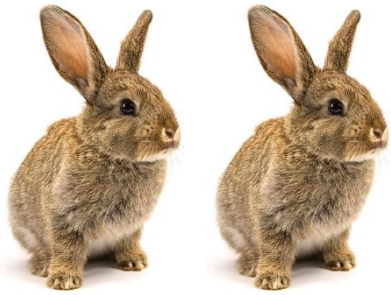

=

+ =

Цифры 5, 6

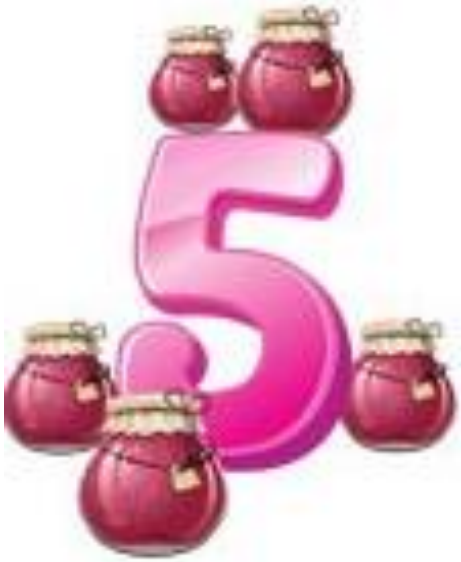

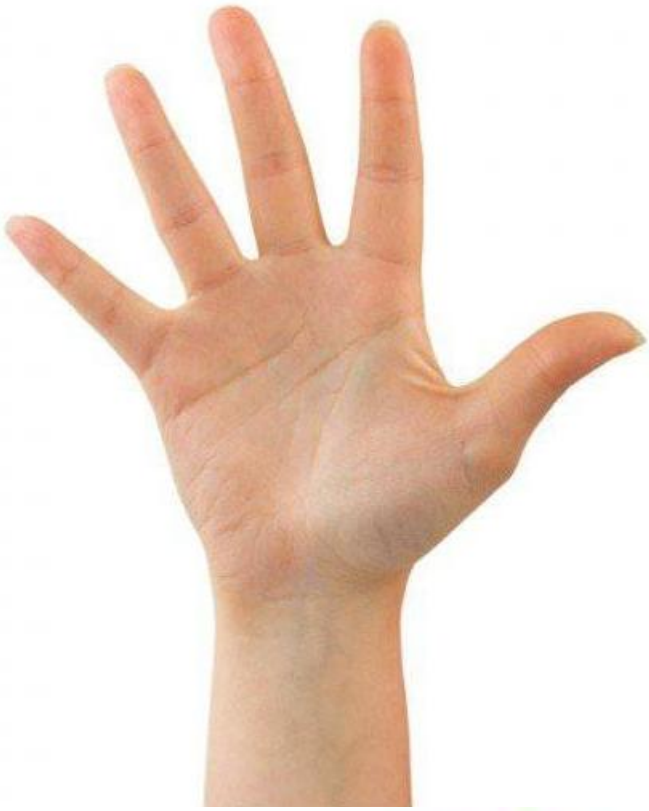

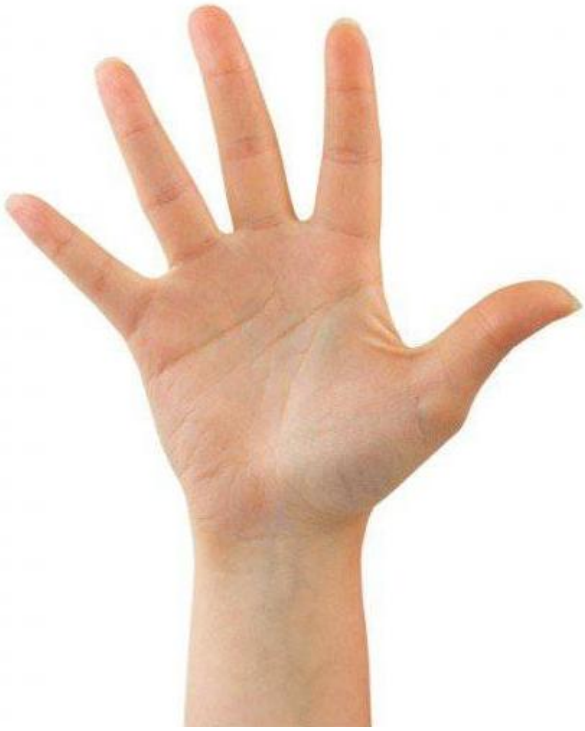

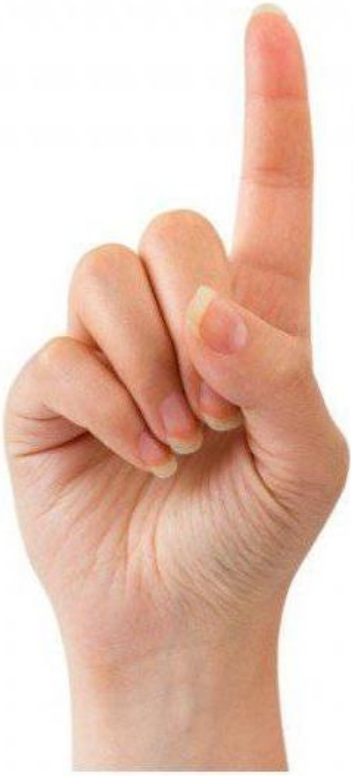

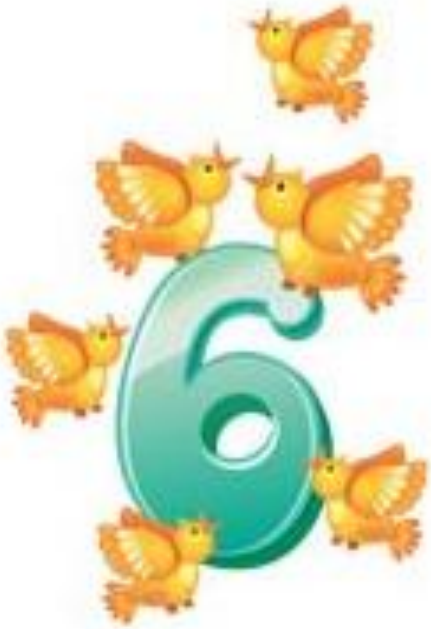

Посмотри внимательно на следующие цифры. Это 5 и 6. Попробуй показать их на пальцах. А помогут тебе в этом рисунки.

Состав чисел 5 и 6

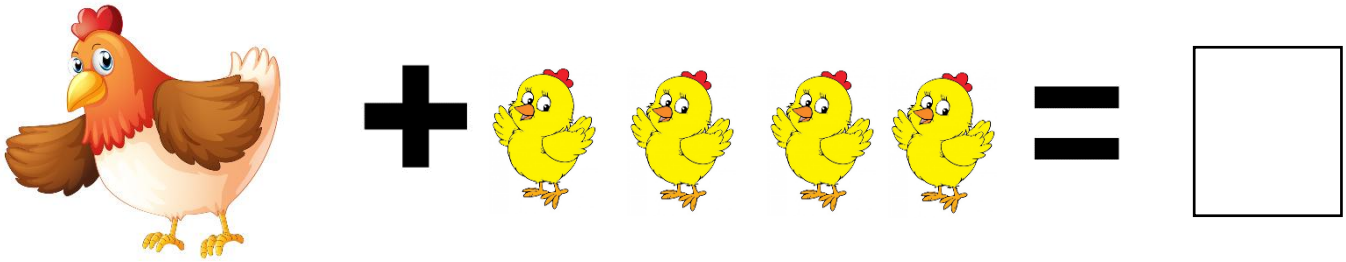

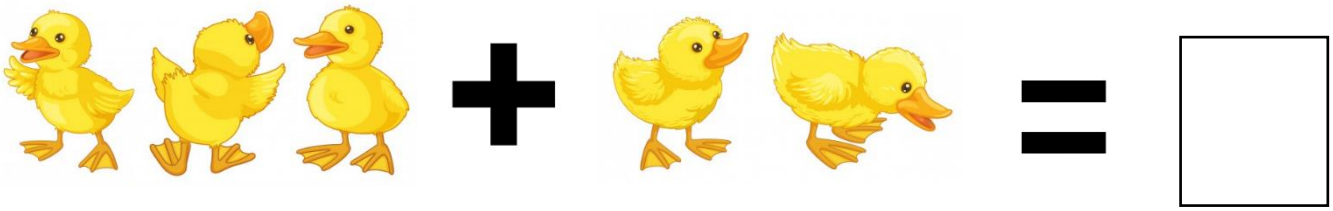

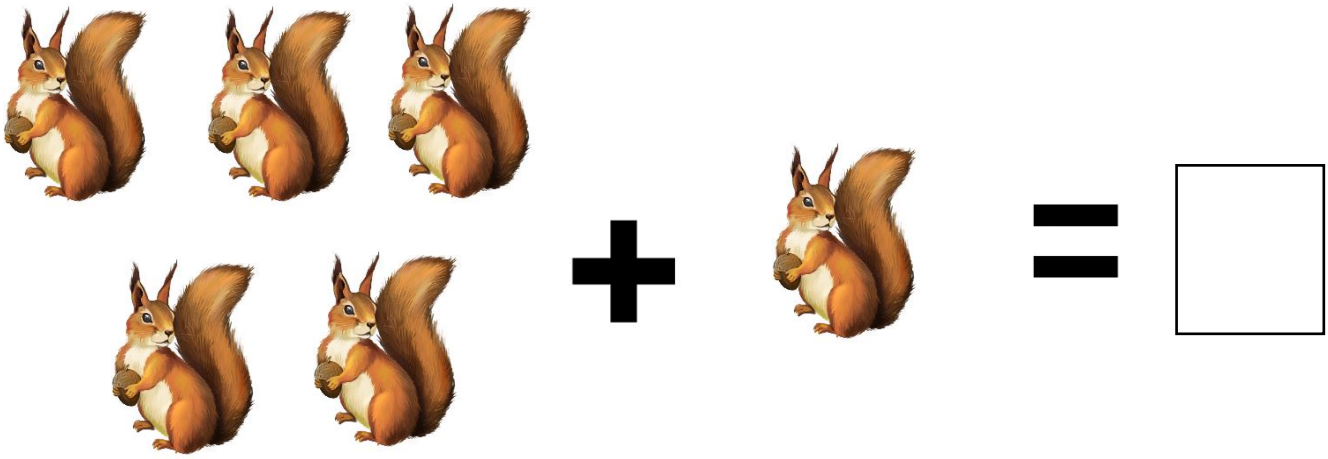

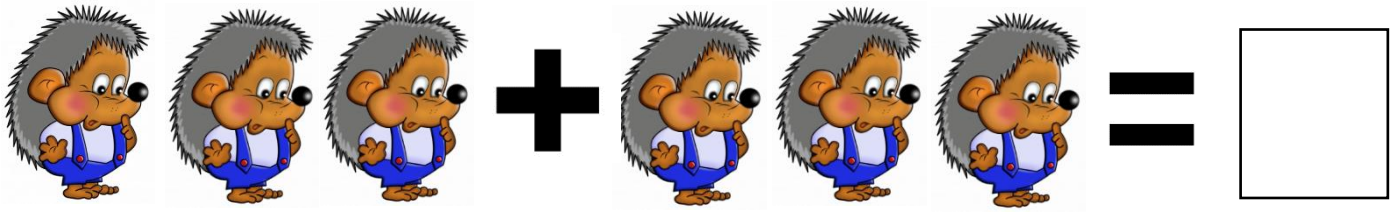

Цифры 7, 8

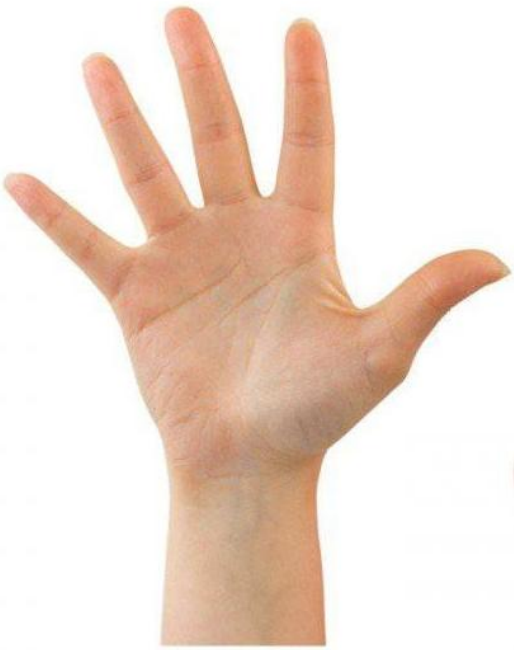

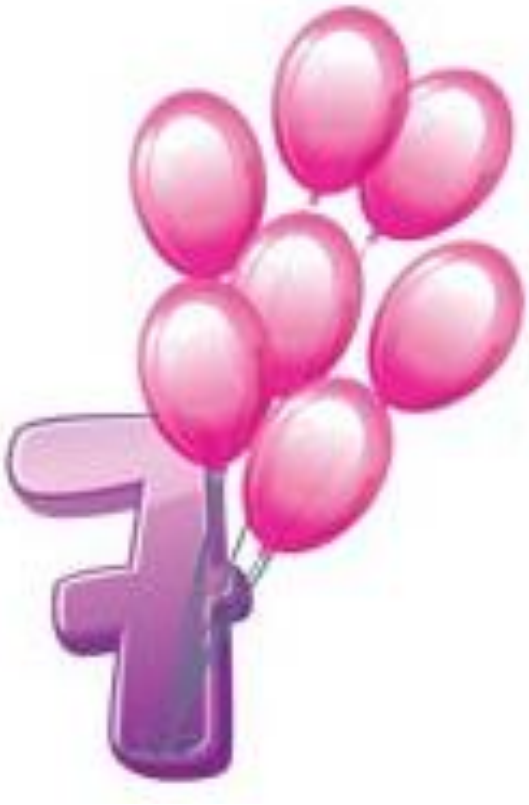

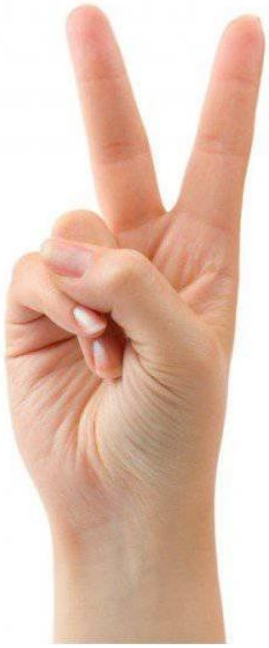

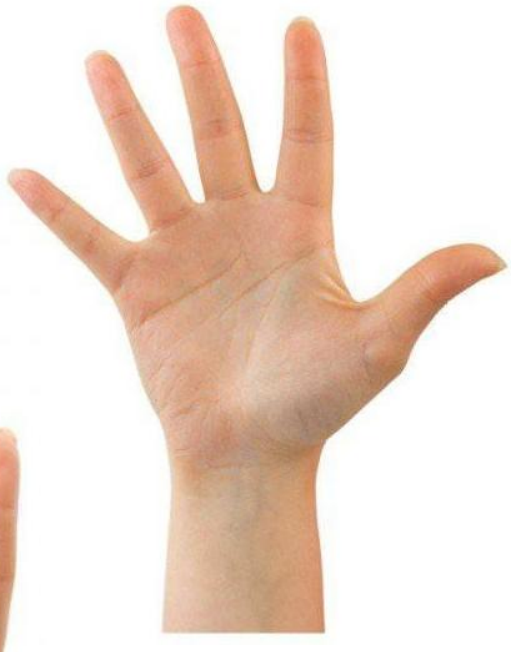

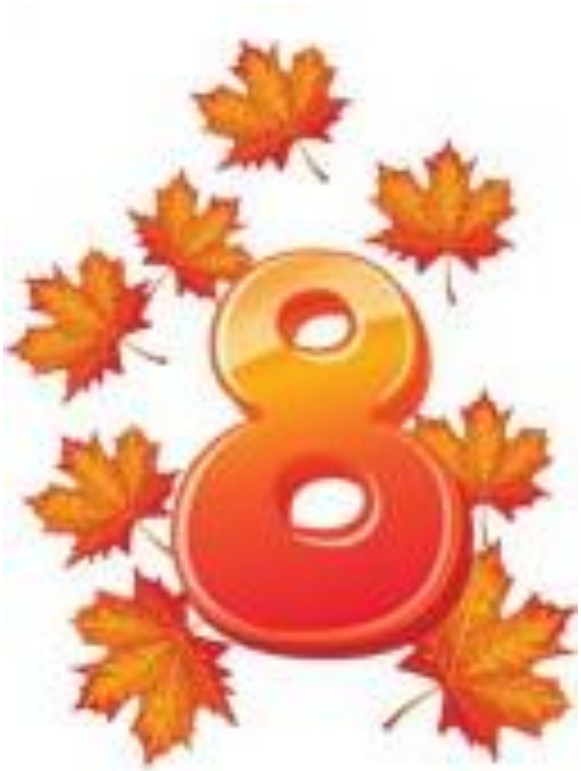

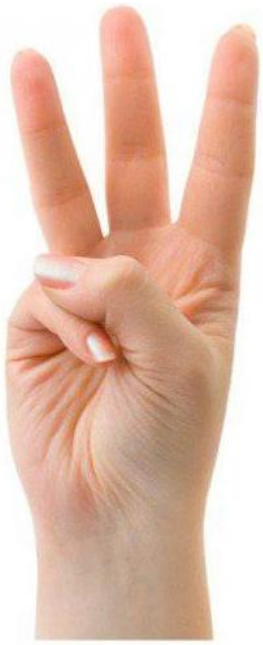

Состав чисел 7 и 8

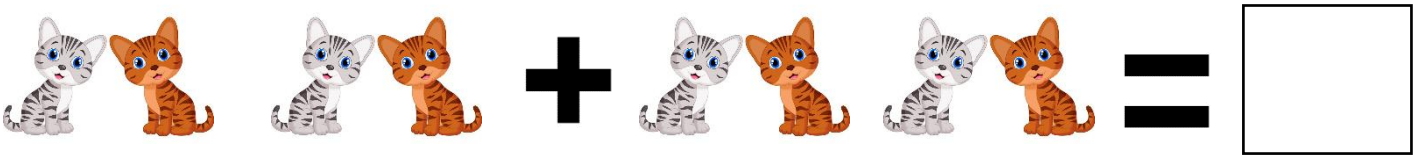

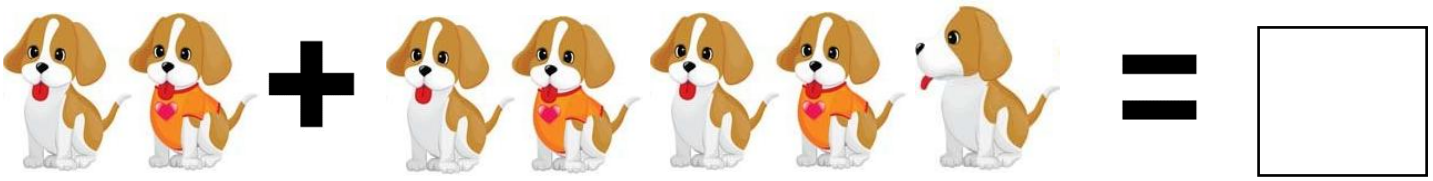

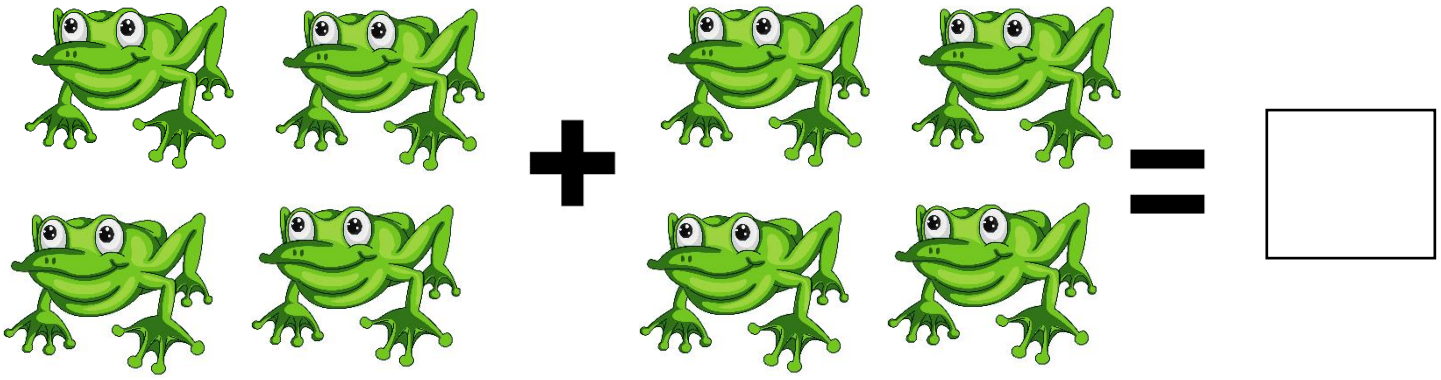

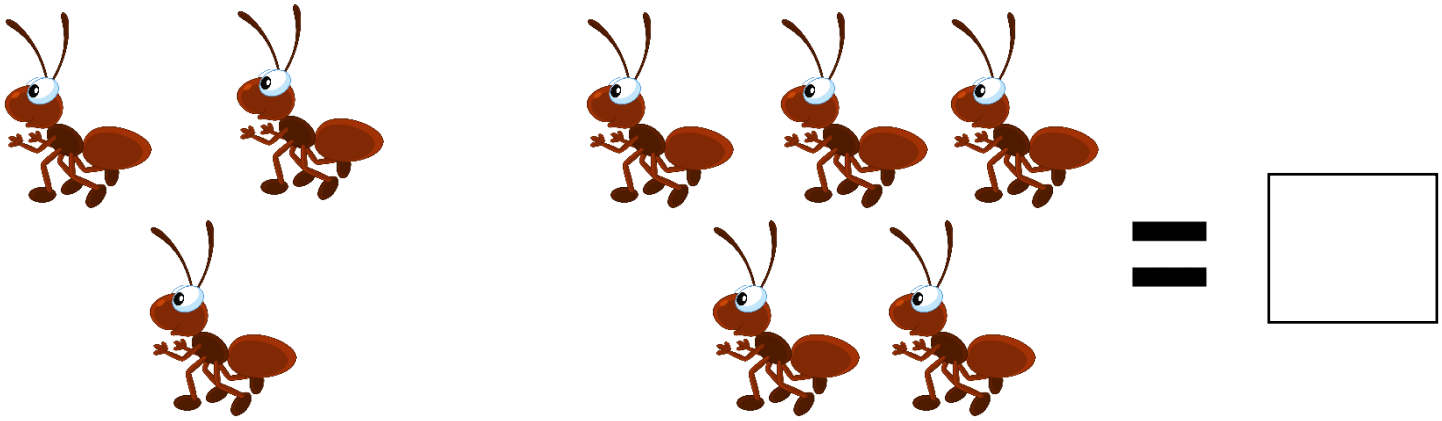

Цифра 9 и число 10

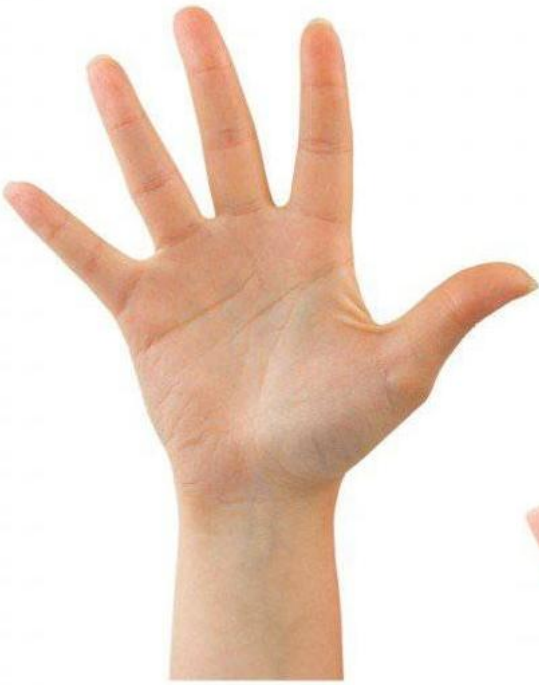

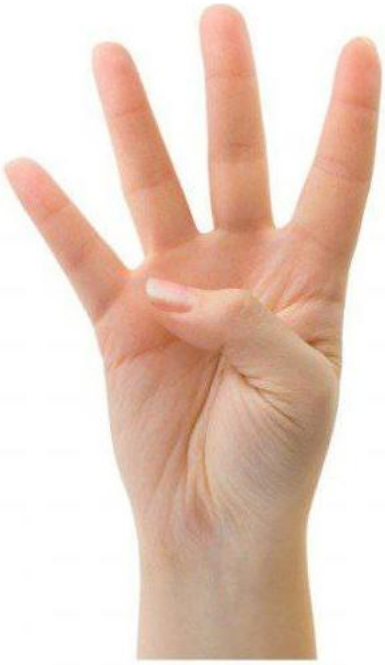

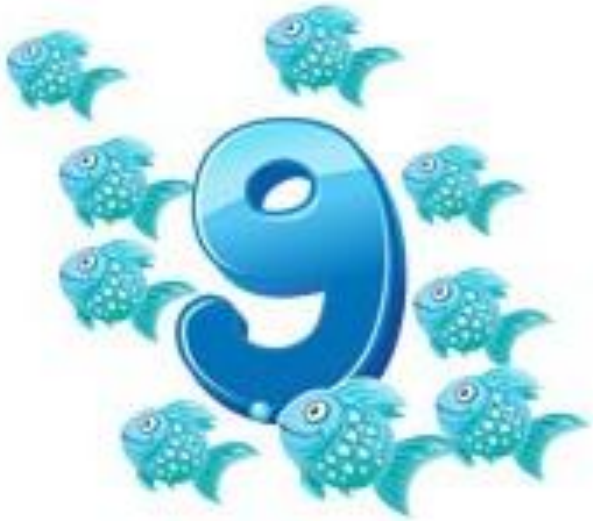

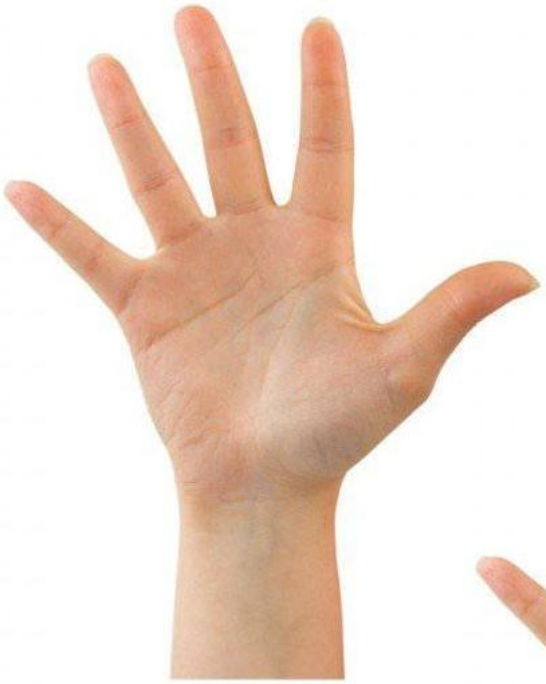

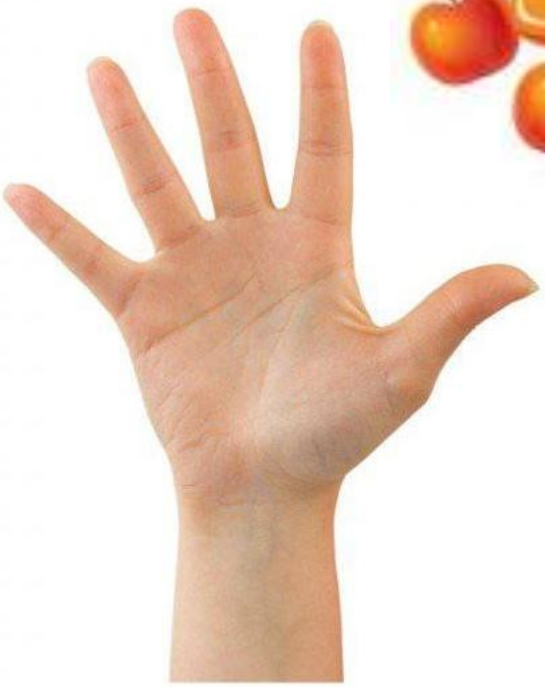

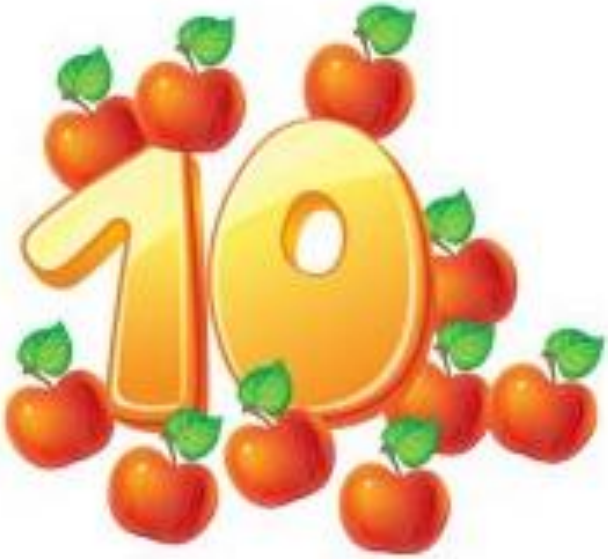

Состав чисел 9 и 10

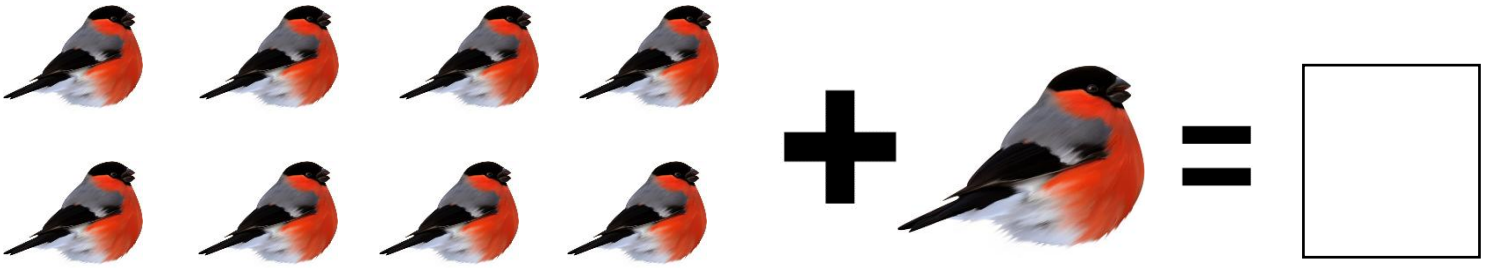

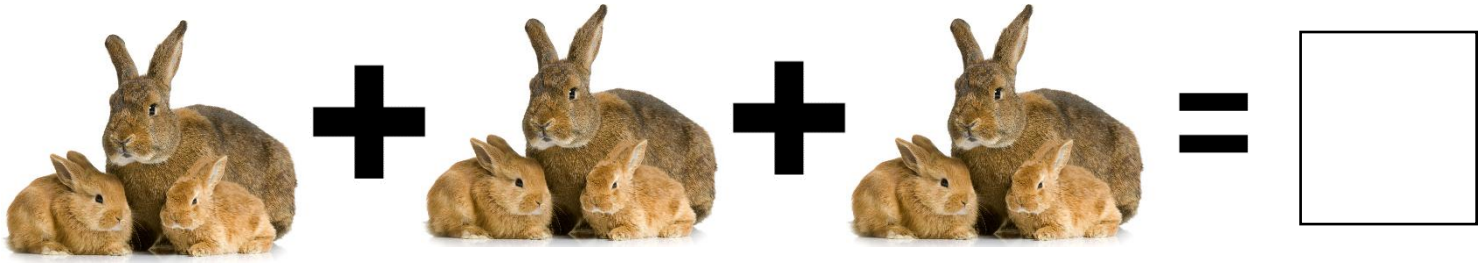

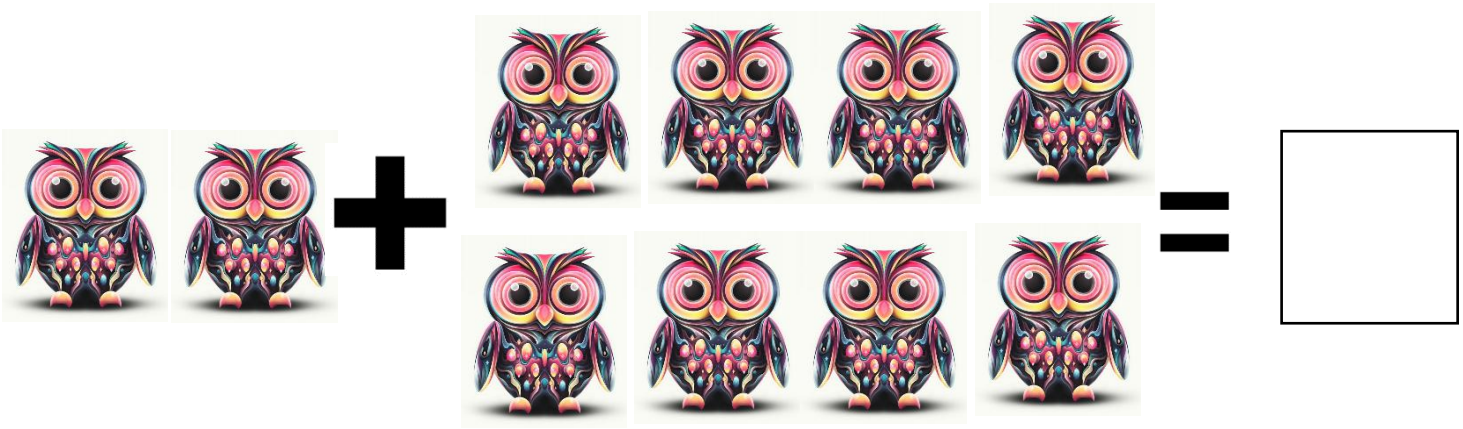

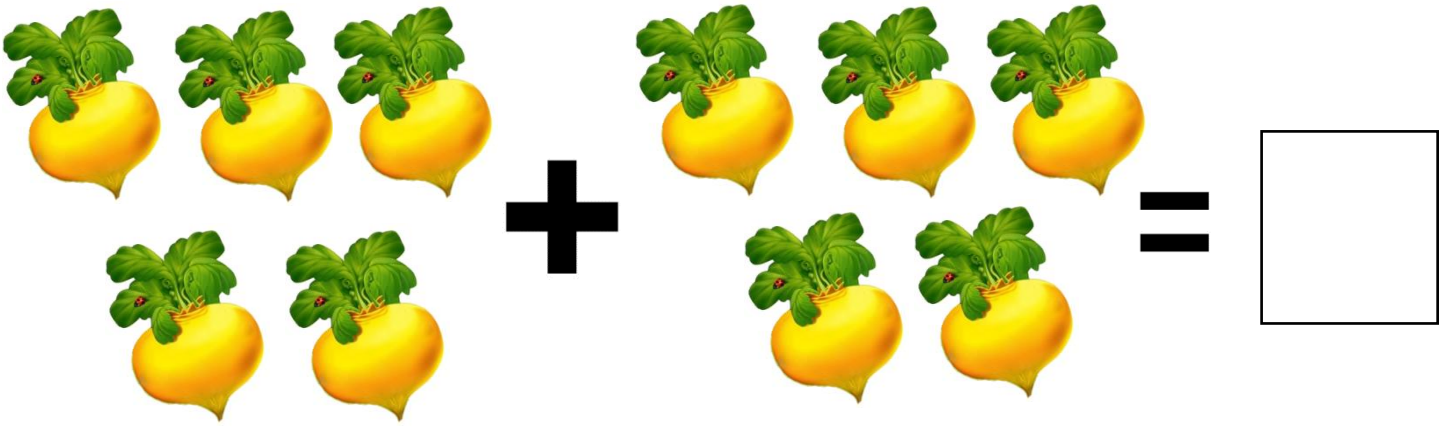

Животные в цифрах

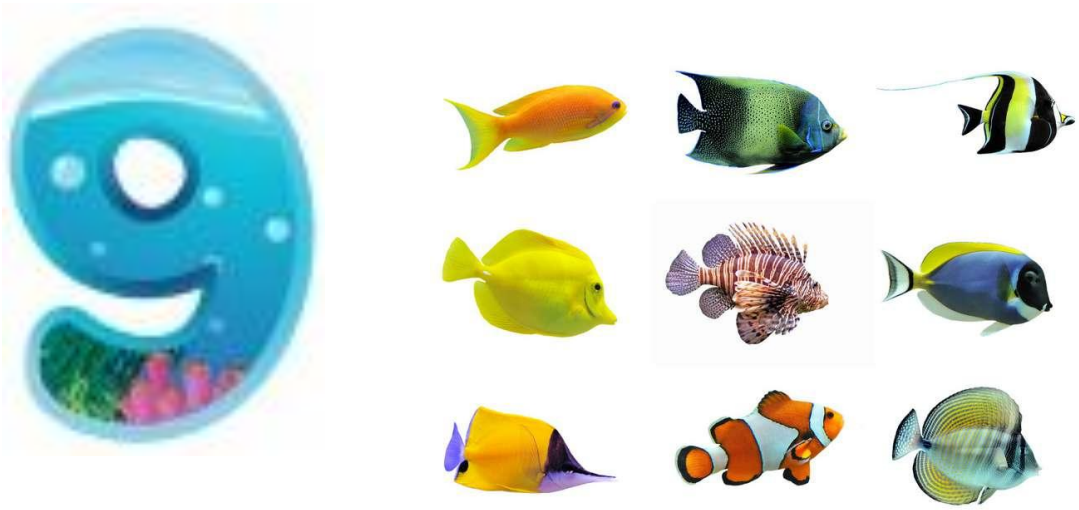

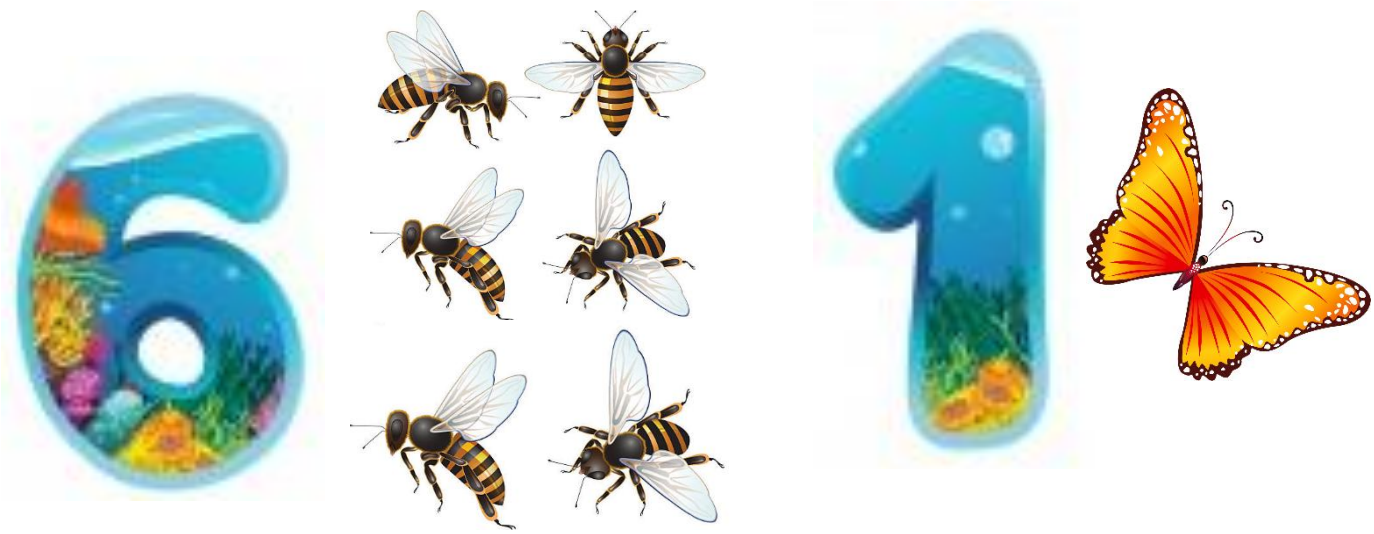

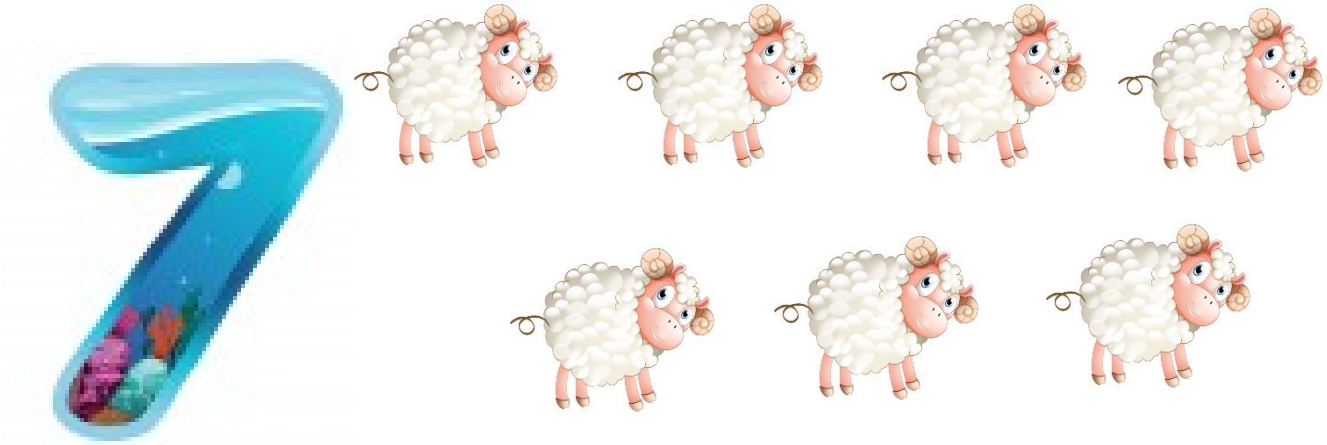

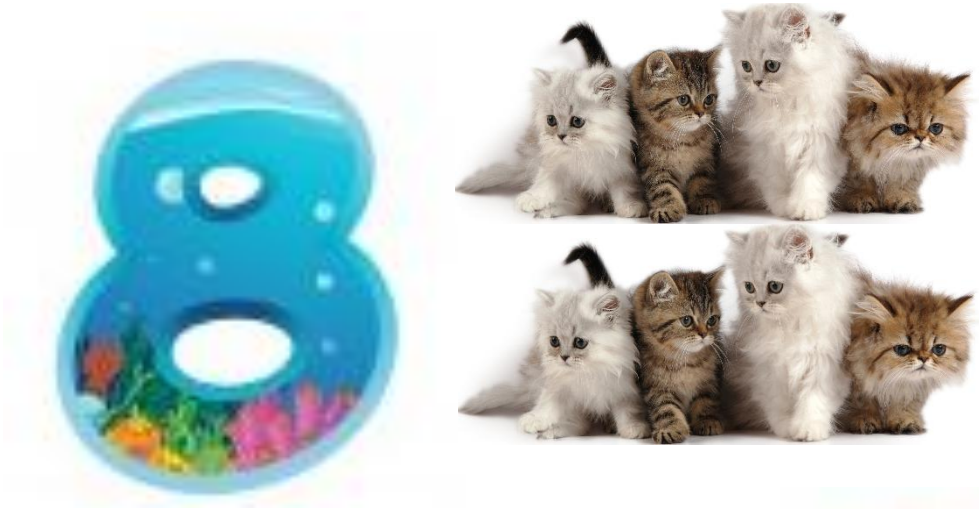

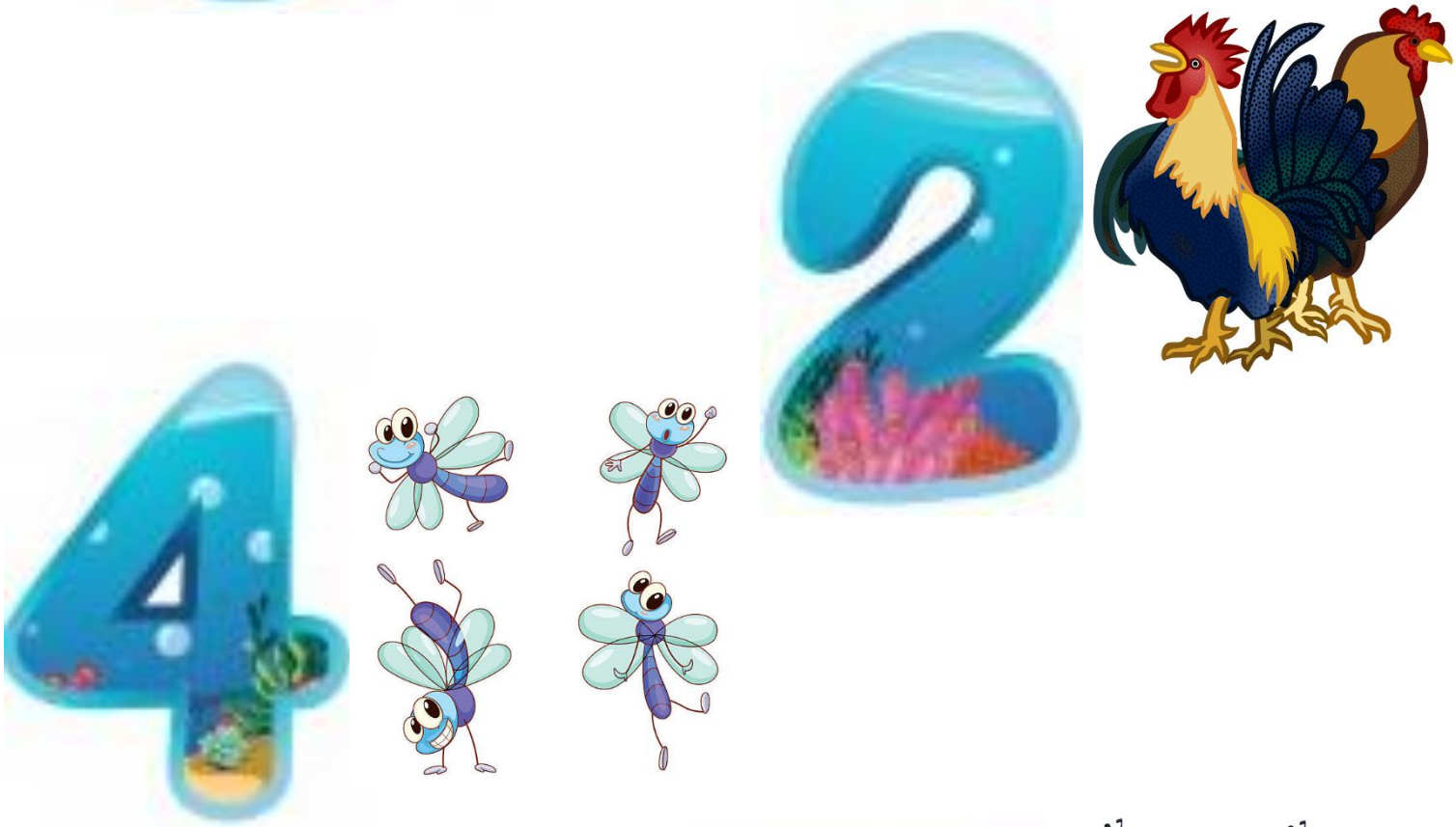

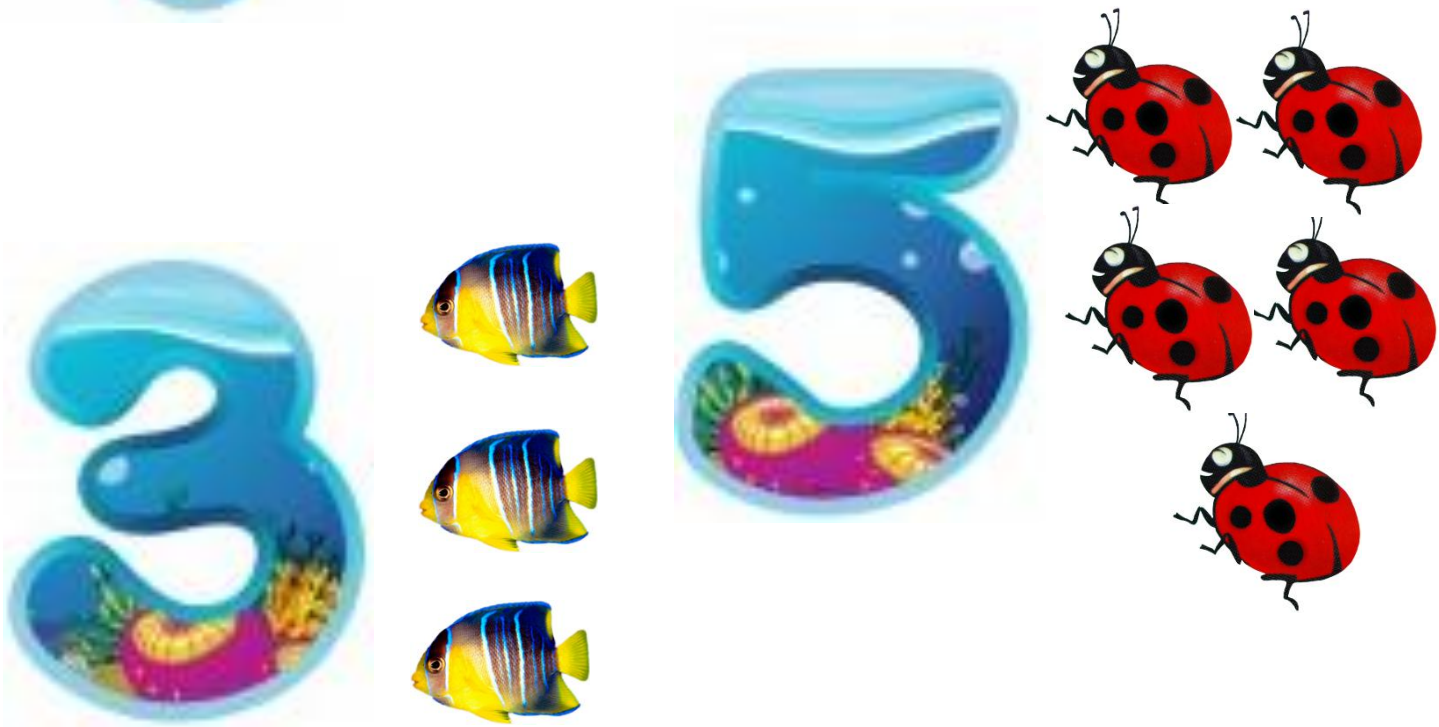

Каких животных ты видишь рядом с цифрой 9? А каких – рядом с цифрой 7? Кто нарисован рядом с цифрой 4? Назови тех животных, которые находятся возле цифр 6 и 8. Найди и покажи остальные цифры.

Учимся считать

Ответь на вопросы. Ответы запиши в клеточках внизу страничек.

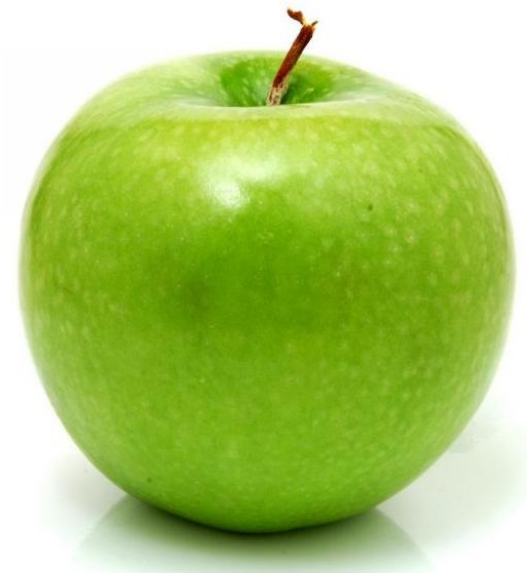

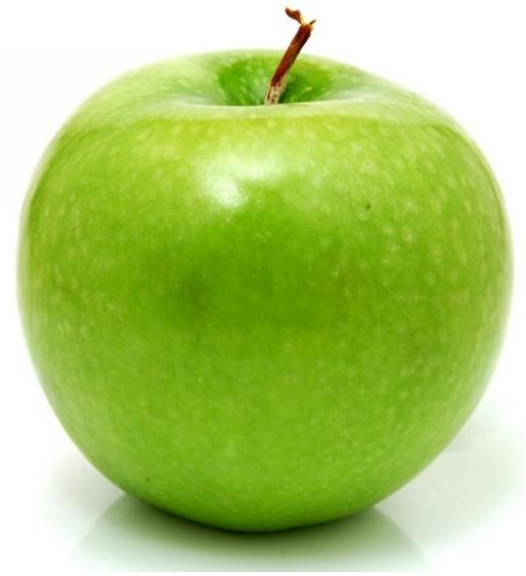

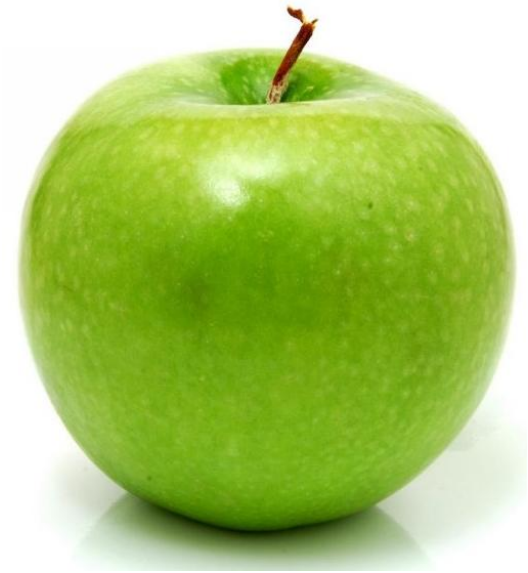

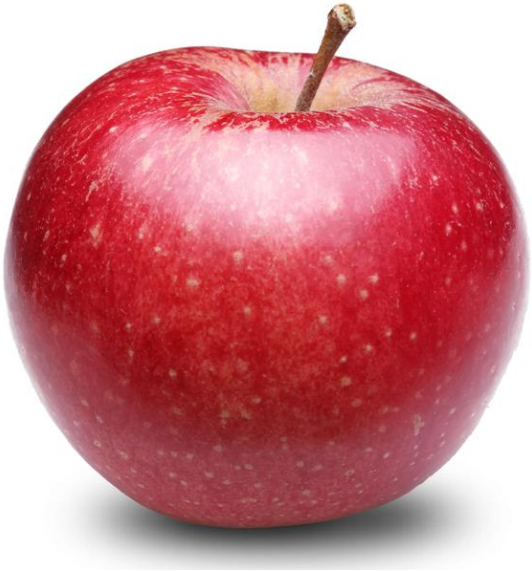

Сколько яблок ты видишь? Сколько из них красных? Сколько зеленых?

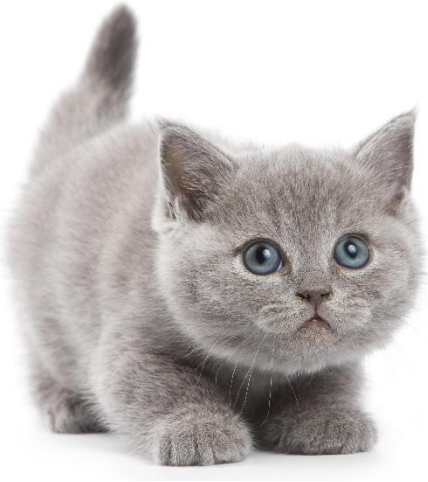

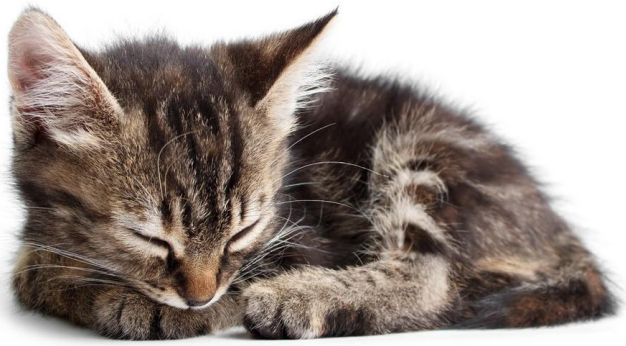

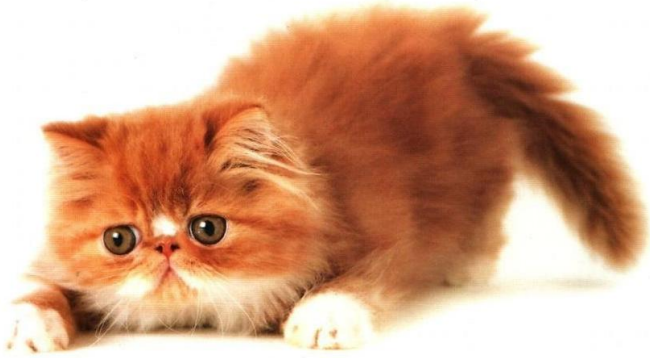

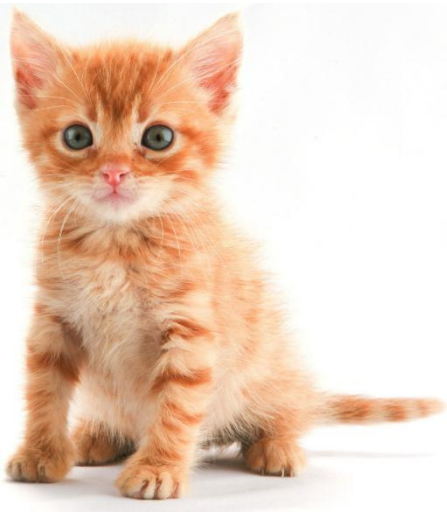

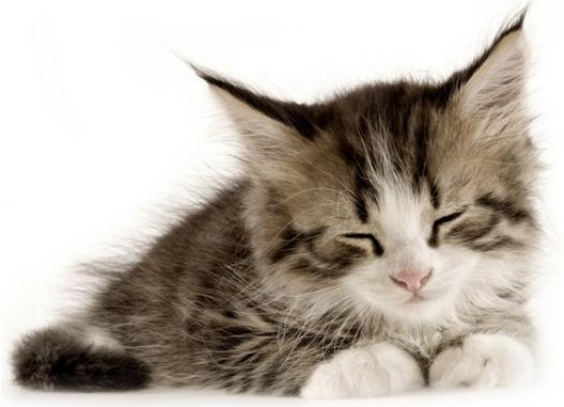

Сколько котят на этой страничке? Сколько из них спит? А сколько – бодрствует?

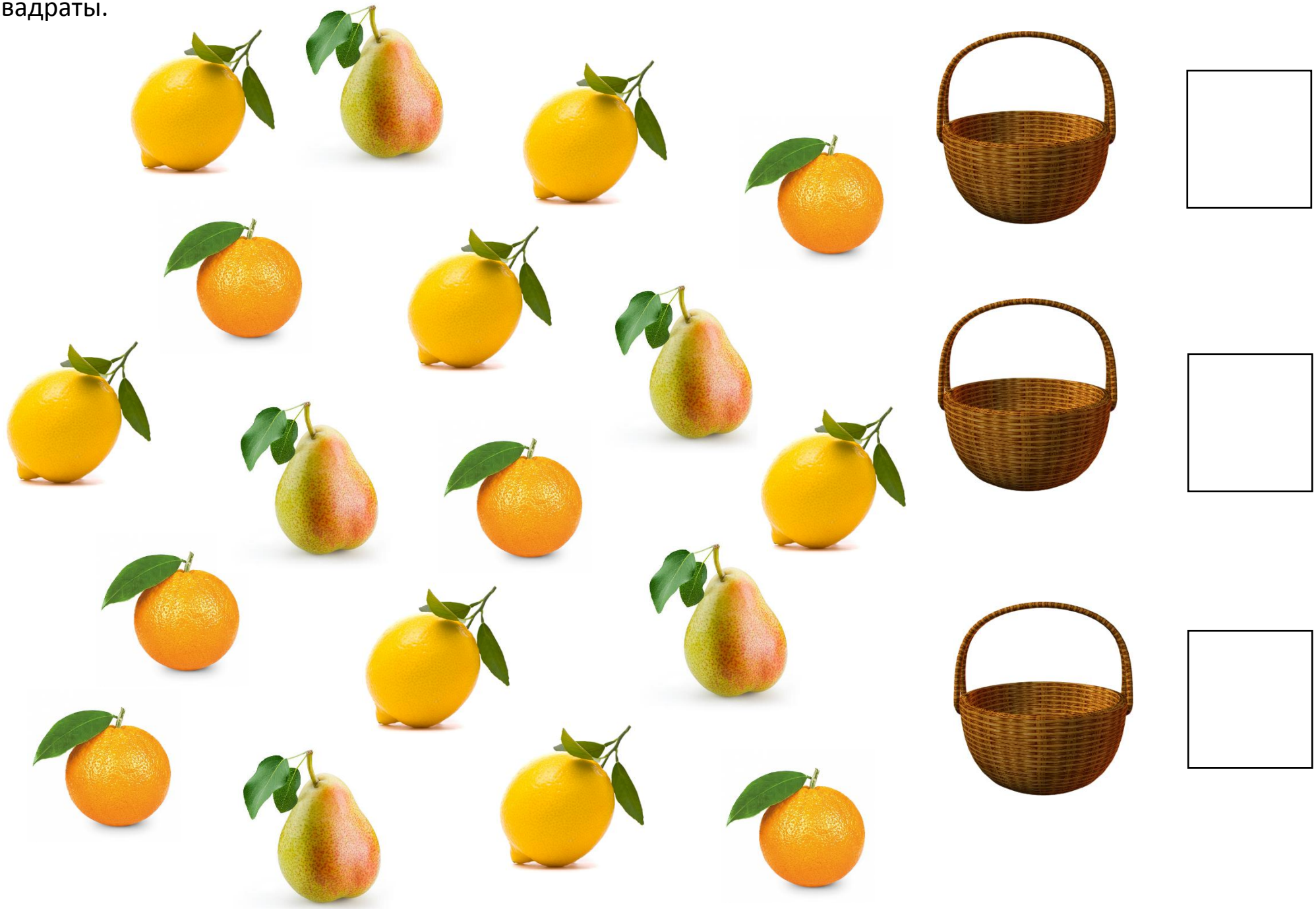

Посчитай сколько фруктов (апельсинов, груш, лимонов) будет лежать в каждой корзинке. Ответы запиши в квадраты.

Посчитай кружочки на каждой божьей коровке и соедини ее линией с соответствующей цифрой. Сколько всего божьих коровок на рисунке?

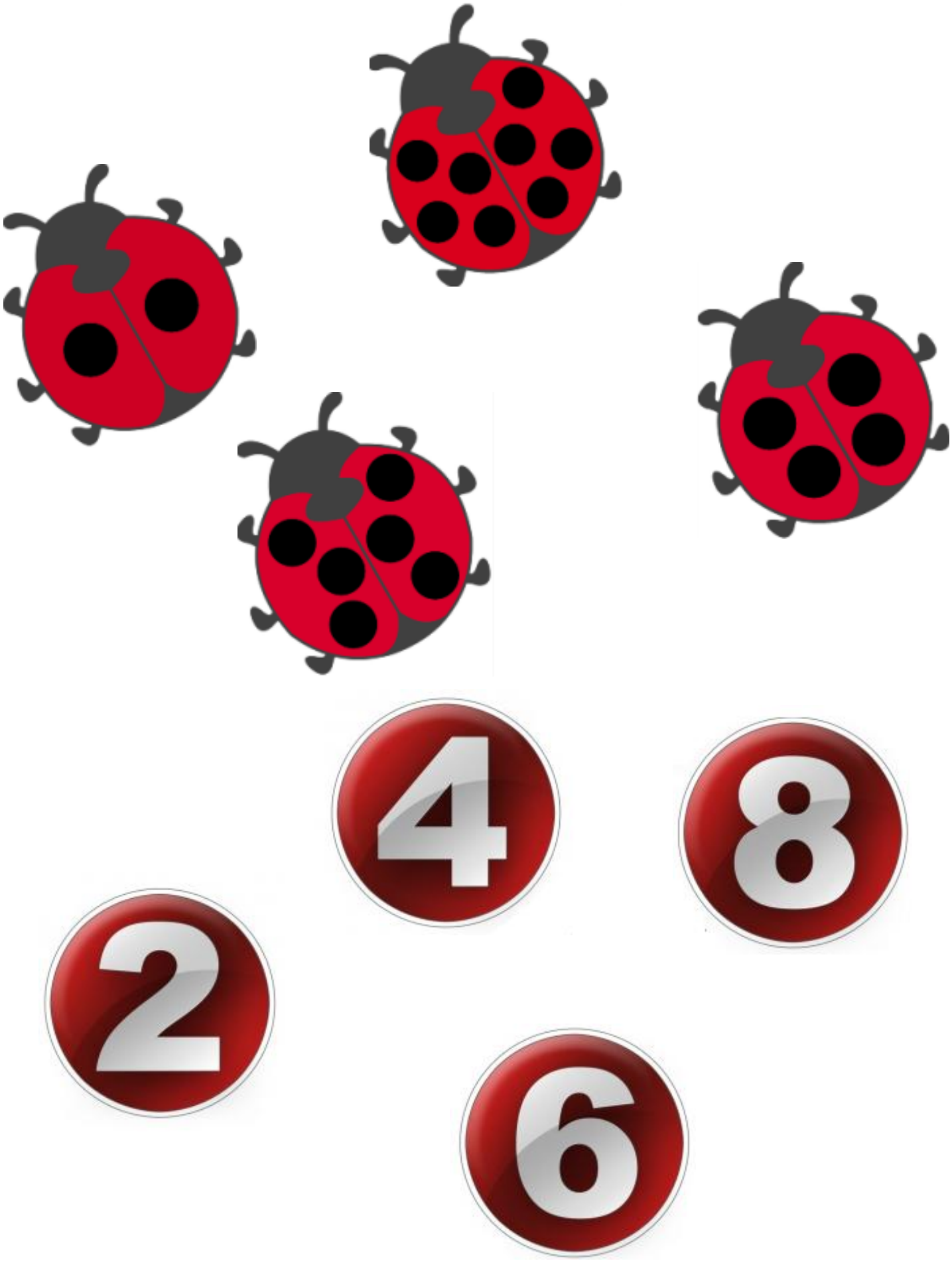

Посчитай сколько яиц снесла каждая курочка. Ответ запиши в квадрат.

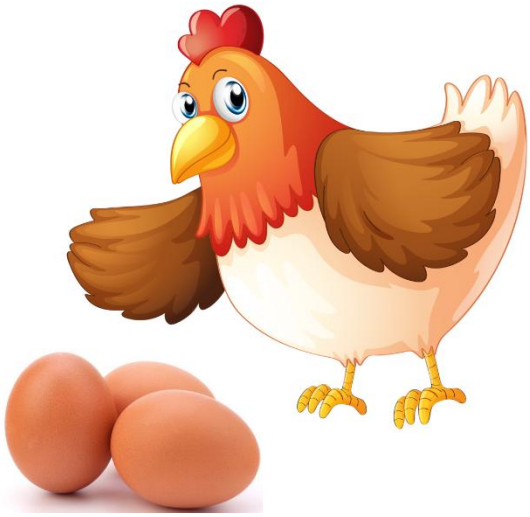

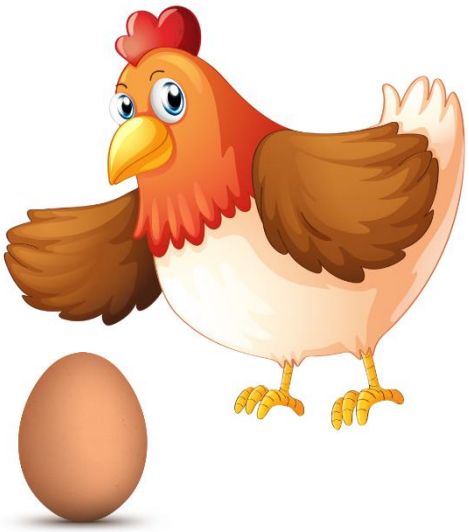

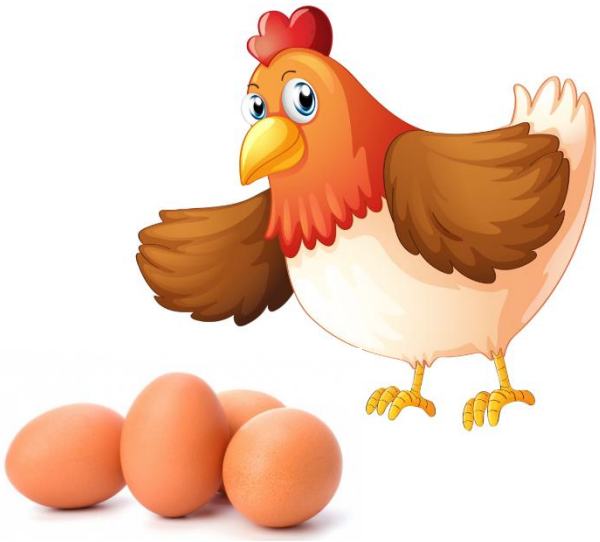

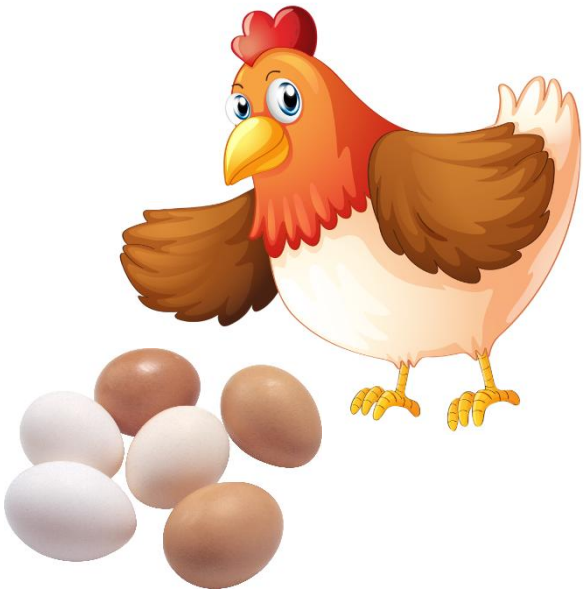

У какого насекомого 8 лапок?

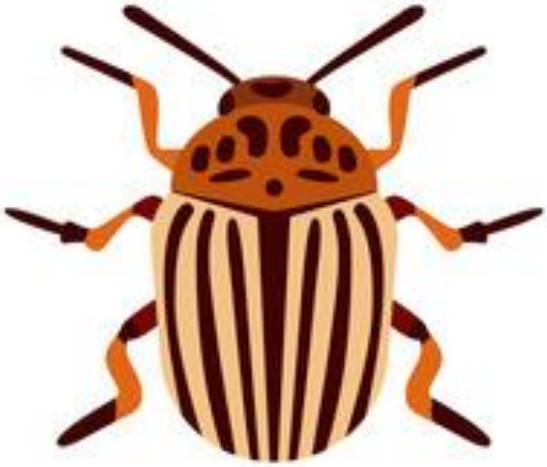

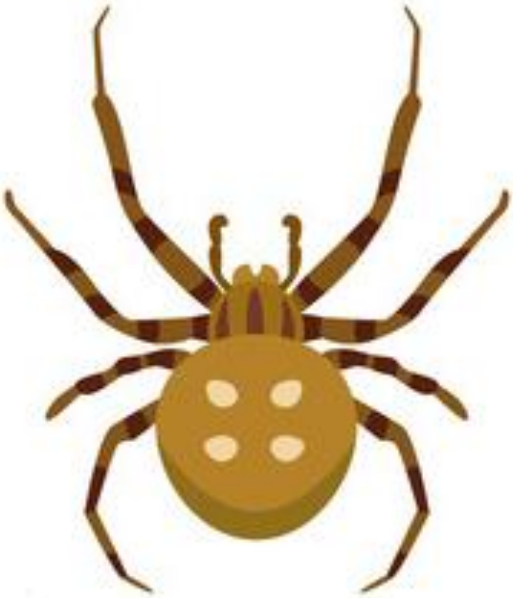

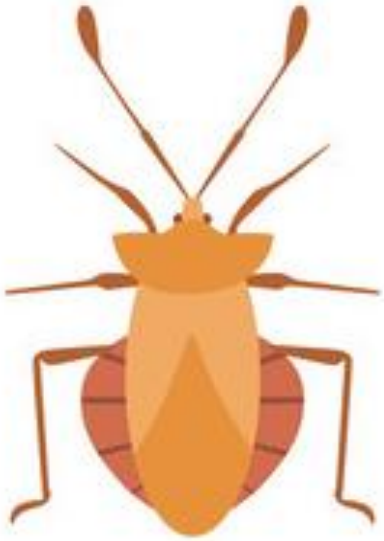

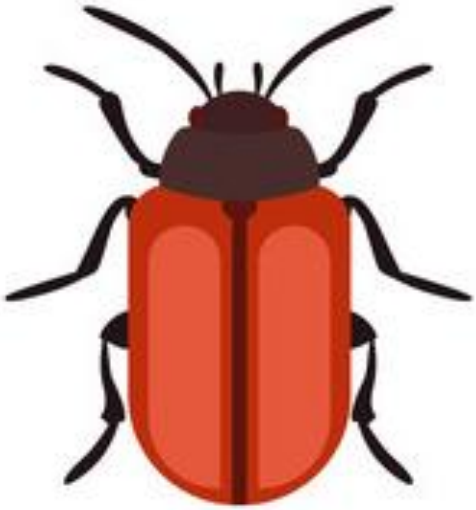

Посчитай сколько предметов каждого вида на картинке. Ответы запиши в кружочки.

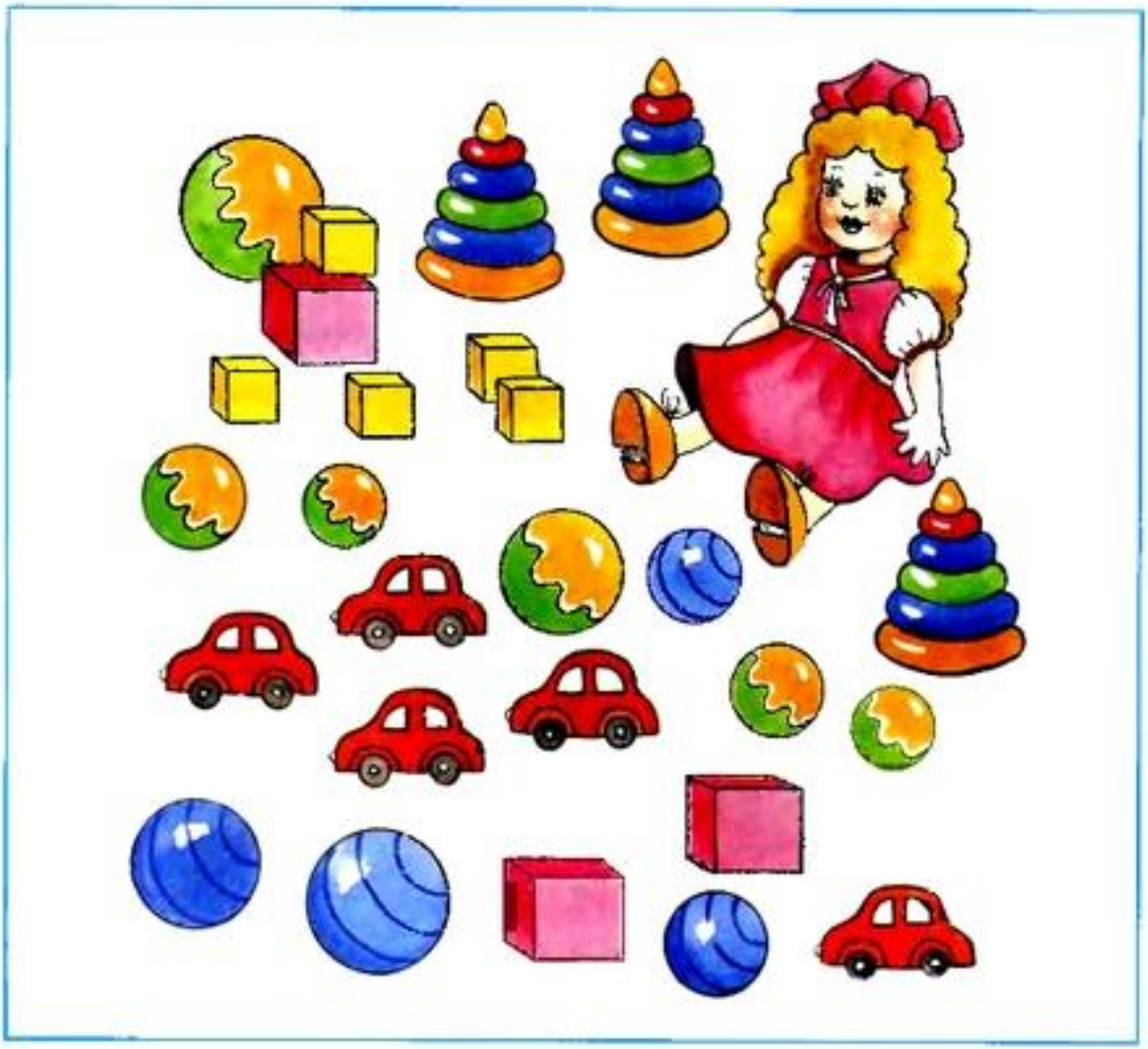

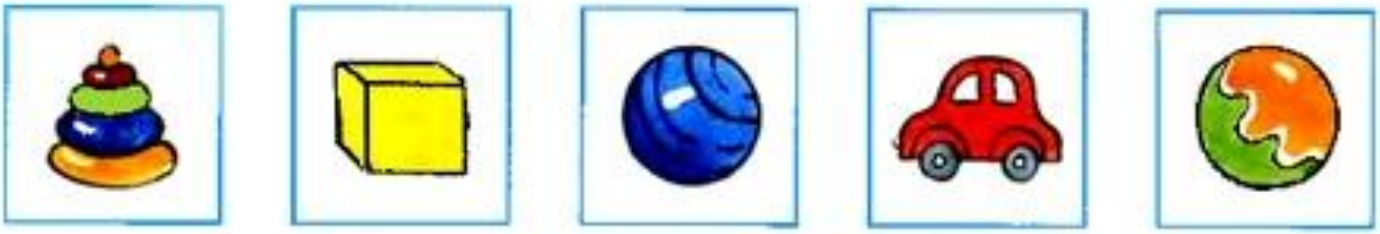

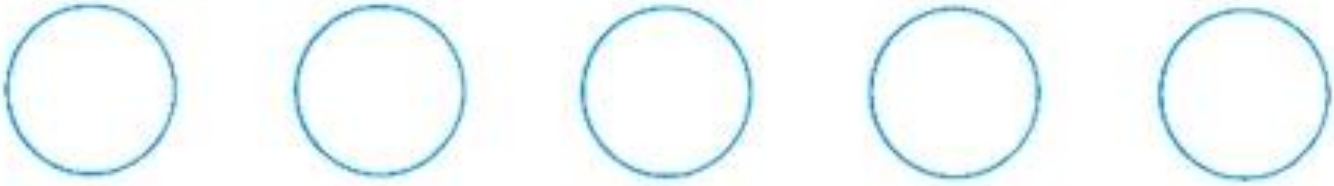